◇適性検査Ⅰ◇

都立大泉高等学校附属中学校　2021年度

1

〔問題1〕

5

10

〔問題2〕

15

20

〔問題3〕

（3　大泉）

440　400　300　200　100　20

**1**

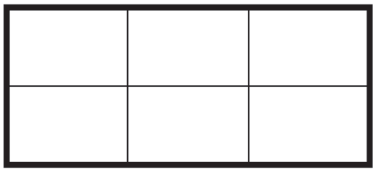

〔問題１〕

〔説明〕

〔問題２〕

| 〔**ア**の側面に書く４個の数〕 | 〔**イ**の側面に書く４個の数〕 |
|---|---|
| | |
| 〔**ウ**の側面に書く４個の数〕 | 〔**エ**の側面に書く４個の数〕 |
| | |
| 〔**ア**の展開図〕 | 〔**イ**の展開図〕 |
| 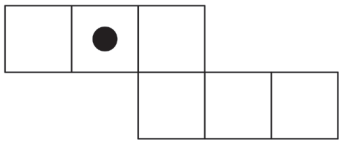 | 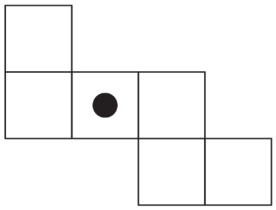 |
| 〔**ウ**の展開図〕 | 〔**エ**の展開図〕 |
| 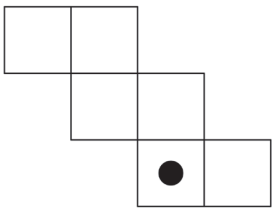 | 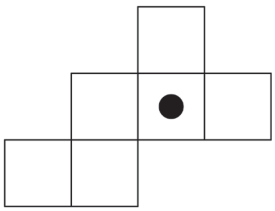 |

2

〔問題１〕

〔問題２〕

（選んだ二つを◯で囲みなさい。）

図３　　図４　　図５

3

〔問題１〕

（１）

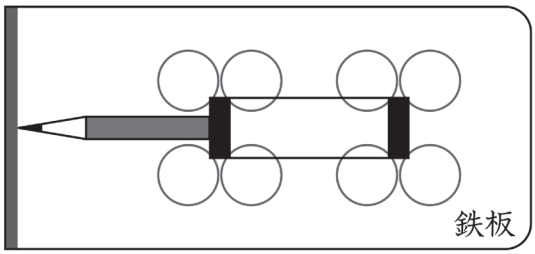


（２）

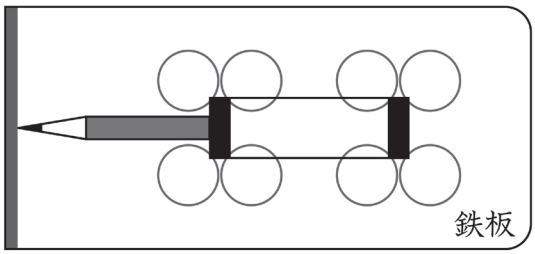


〔理由〕

〔問題２〕

（１）　　個

（２）〔大きい場合〕

〔理由〕

## 1

〔問題１〕

| | |
|---|---|
| ０．３mm・０．５mm・０．７mm | 枚（まい） |
| ０．３mm・０．５mm・０．７mm | 枚 |

〔問題２〕

下向きなのに、

理由はなんだろう。

## 2

〔問題１〕

理由

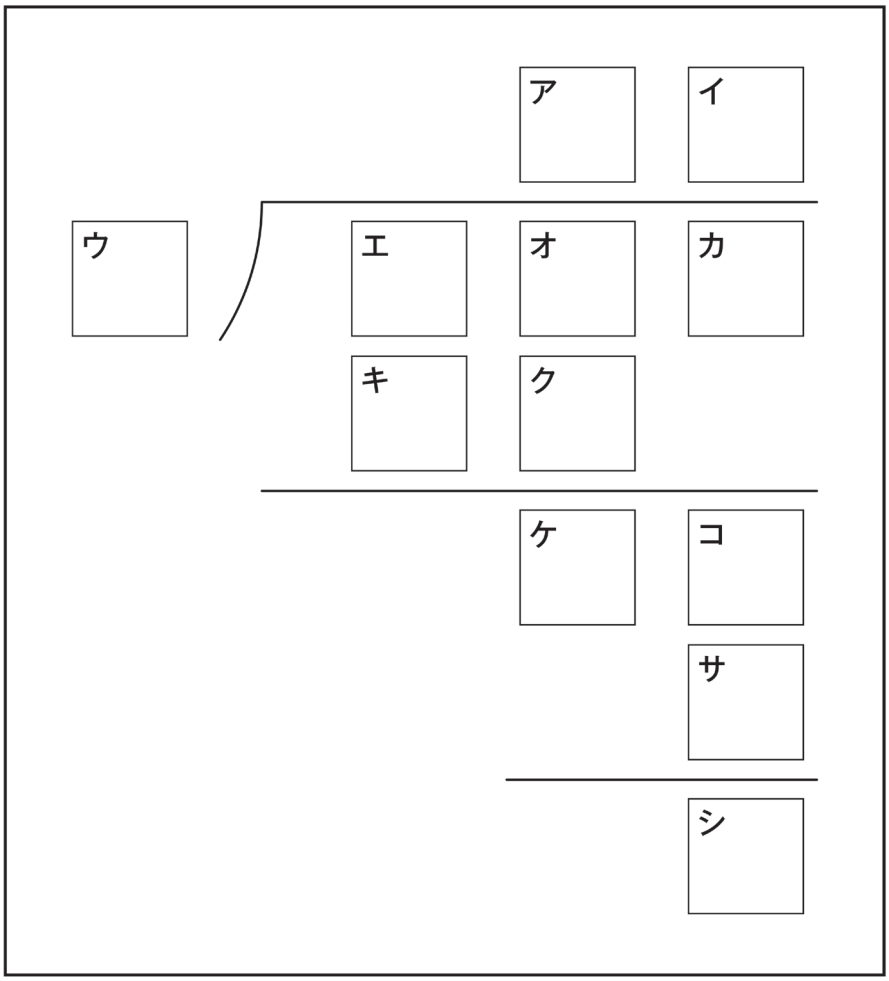

〔問題２〕

〔問題３〕

| | |
|---|---|
| ゆい（最大）　・　さき（最小） | |